VEX ROBOTICS АКАДЕМИЯ
WWW.VEXACADEMY.RU

РАБОЧИЙ ЛИСТ
РЫЧАГИ ВТОРОГО И ТРЕТЬЕГО РОДА

1. Основной вопрос урока:

1.1. Подпишите под каждым устройством род рычага:

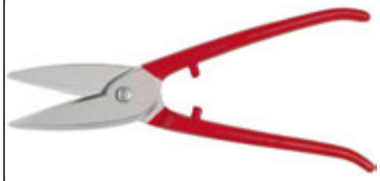	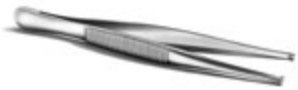	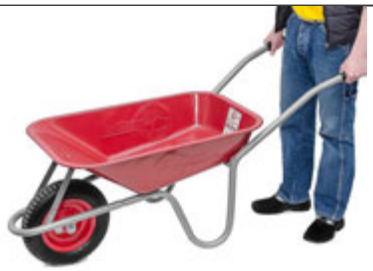
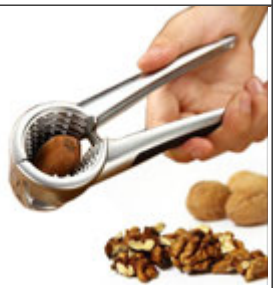	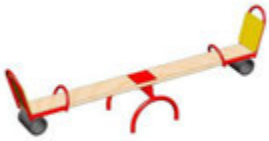	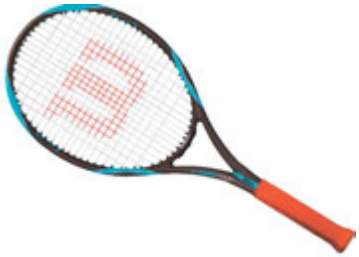

1.2.

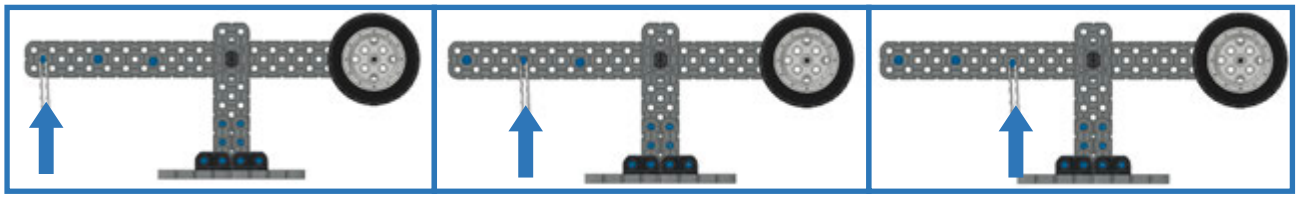

На каком рисунке показан рычаг, помогающий выиграть в силе?

2. Эксперимент:

2.1.

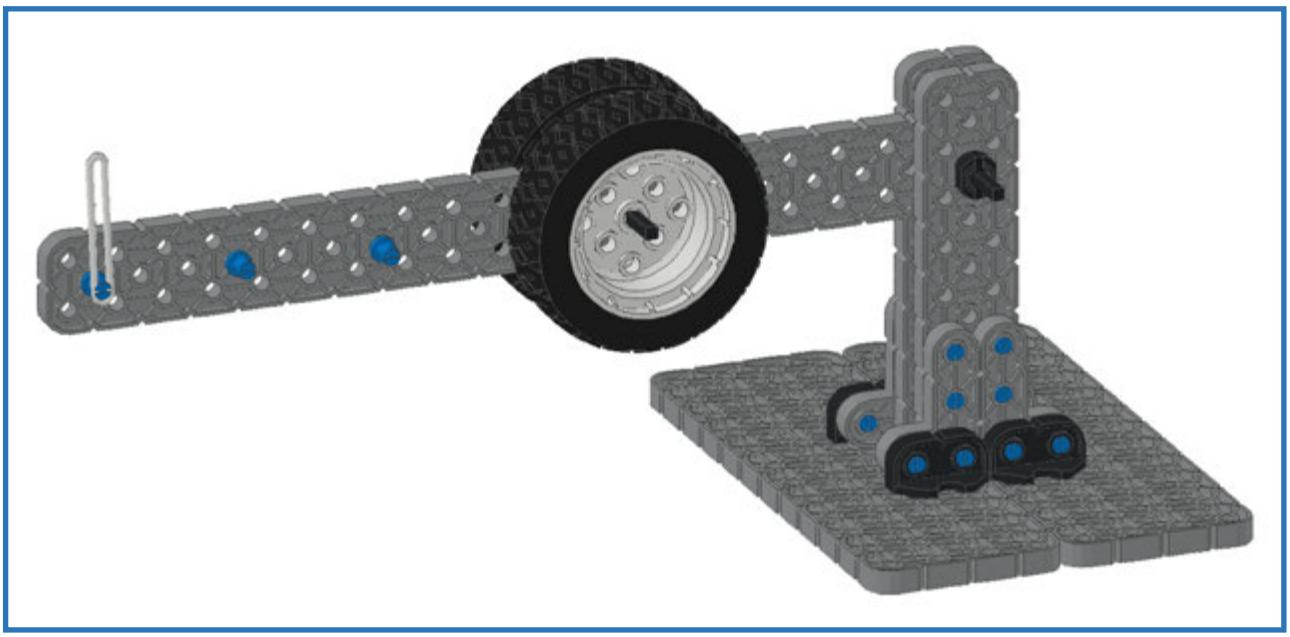

Подпишите части собранной установки:

2.2. Запишите результаты измерений в таблицу:

Точка приложения силы	Натяжение резинки, см
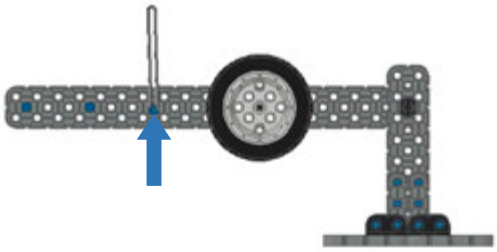	
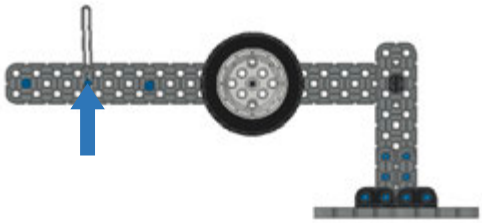	
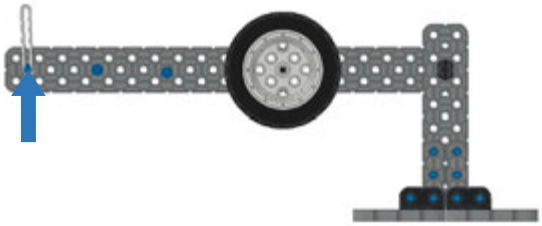	

2.3. Запишите результаты измерений в таблицу:

Точка приложения силы	Натяжение резинки, см
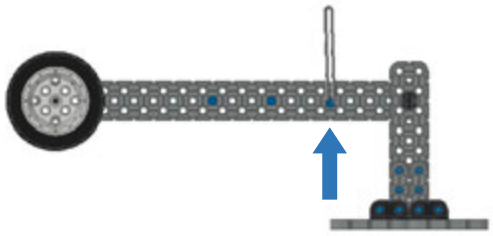	
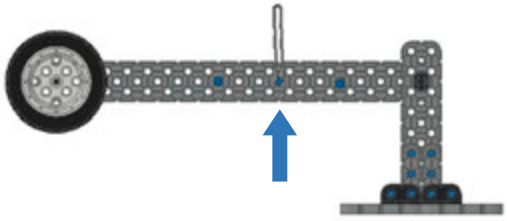	
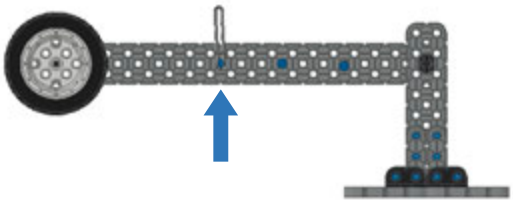	

3. Выводы:

3.1. Какой род рычага можно применять для выигрыша в силе, а какой - в скорости?

_____

_____